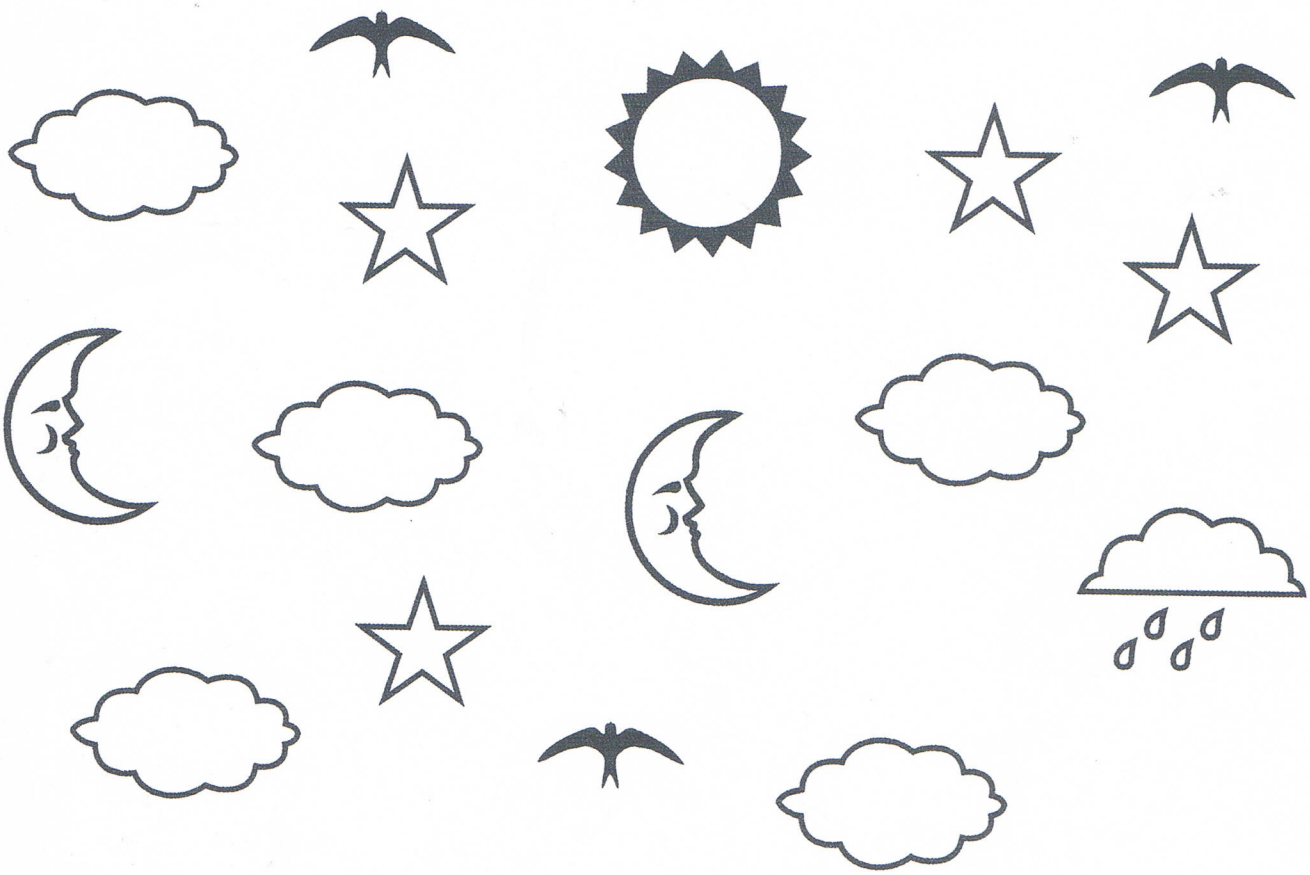

Policz kolejne elementy i zaznacz ich liczbę według wzoru.

	1	2	3	4	5
	1	2	3	4	5
	1	2	3	4	5
	1	2	3	4	5
	1	2	3	4	5
	1	2	3	4	5